17きゅう すてっぷ1　かずとすうじ

やってみゅうで　1　いくつあるか　かぞえよう。

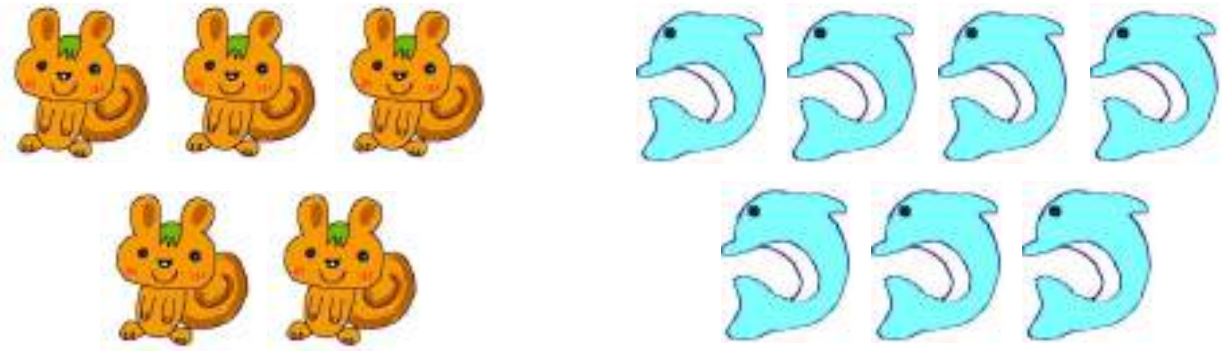

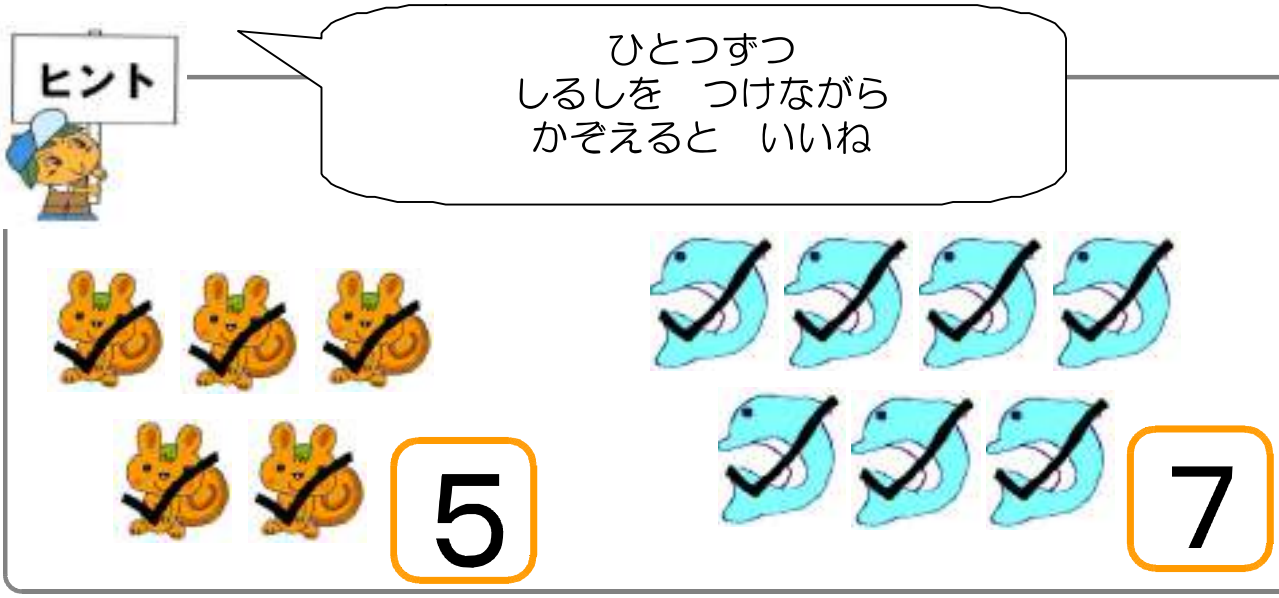

ちゃれんじ　1　かずを　かぞえよう。

①

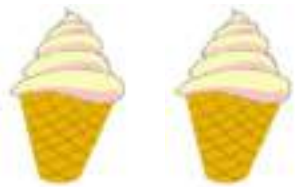

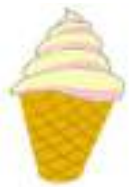

□

②

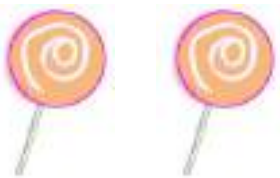

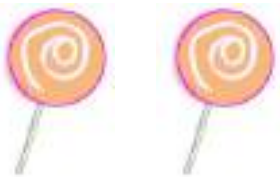

□

ちゃれんじ　2	かずを　かぞえよう。

①

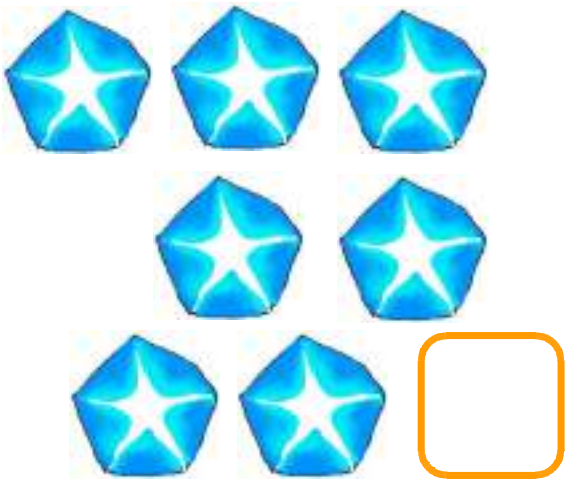

②

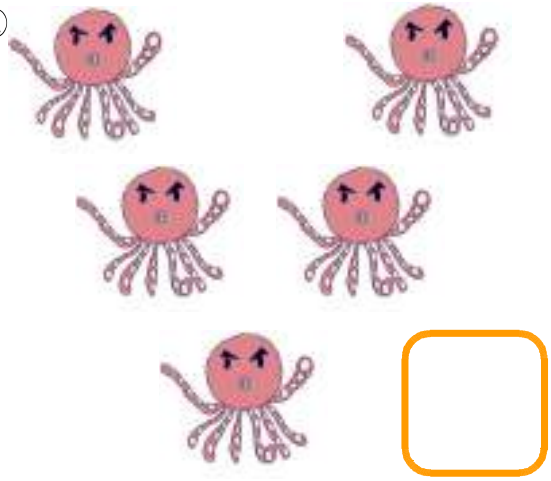

③

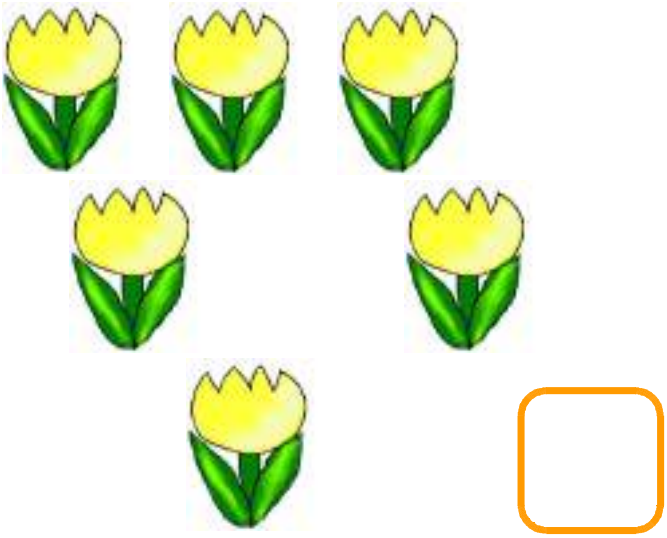

④

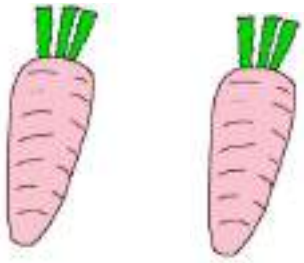

⑤

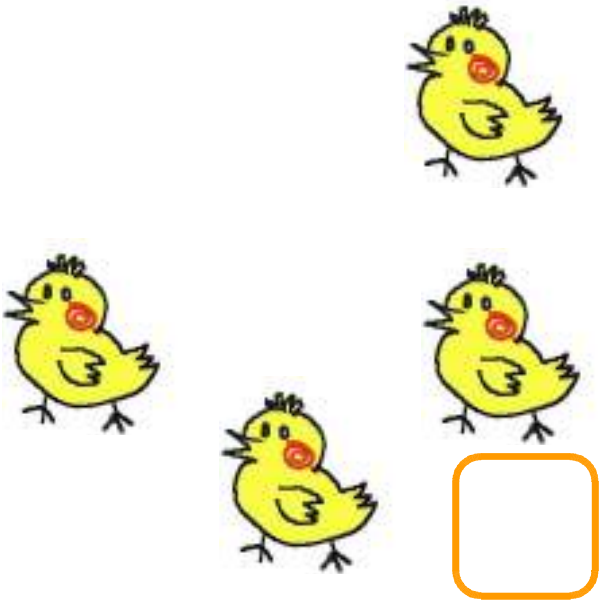

⑥

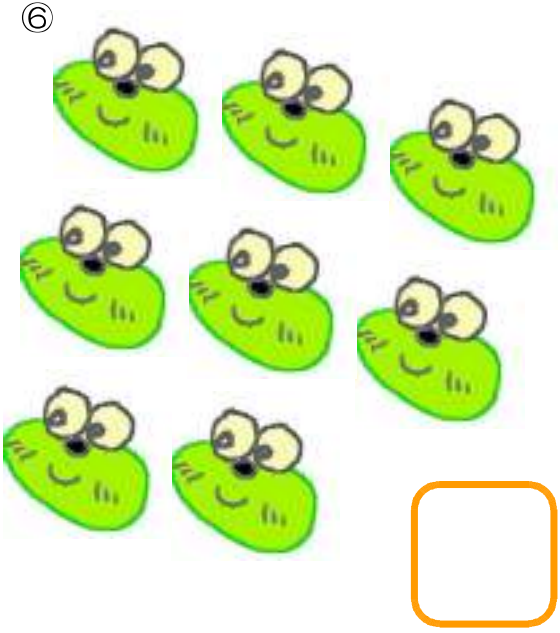

やってみゅうで　2

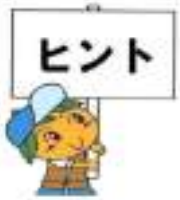

どちらの　かずが　おおきいかな。
おおきいほうに　○を　つけよう。

6　7

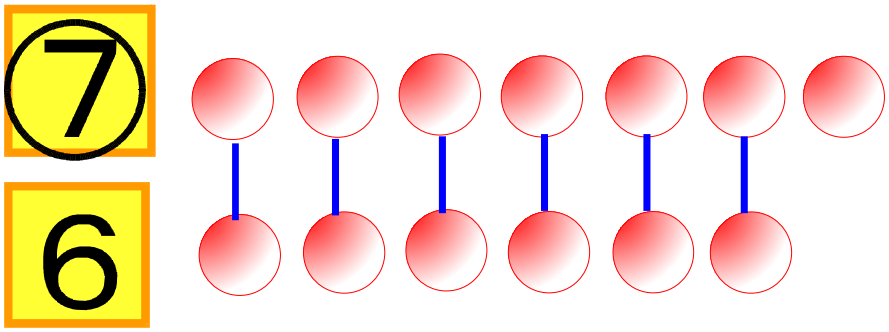

７の　ほうが　６より　１　おおきいね。
６は　７より　１　ちいさいね。

ちゃれんじ　3

かずの　おおきい　ほうに　○を　つけよう。

① 4　6　② 8　9　③ 2　4

④ 10　9　⑤ 5　6　⑥ 9　7

⑦ 1　3　⑧ 9　6　⑨ 2　0

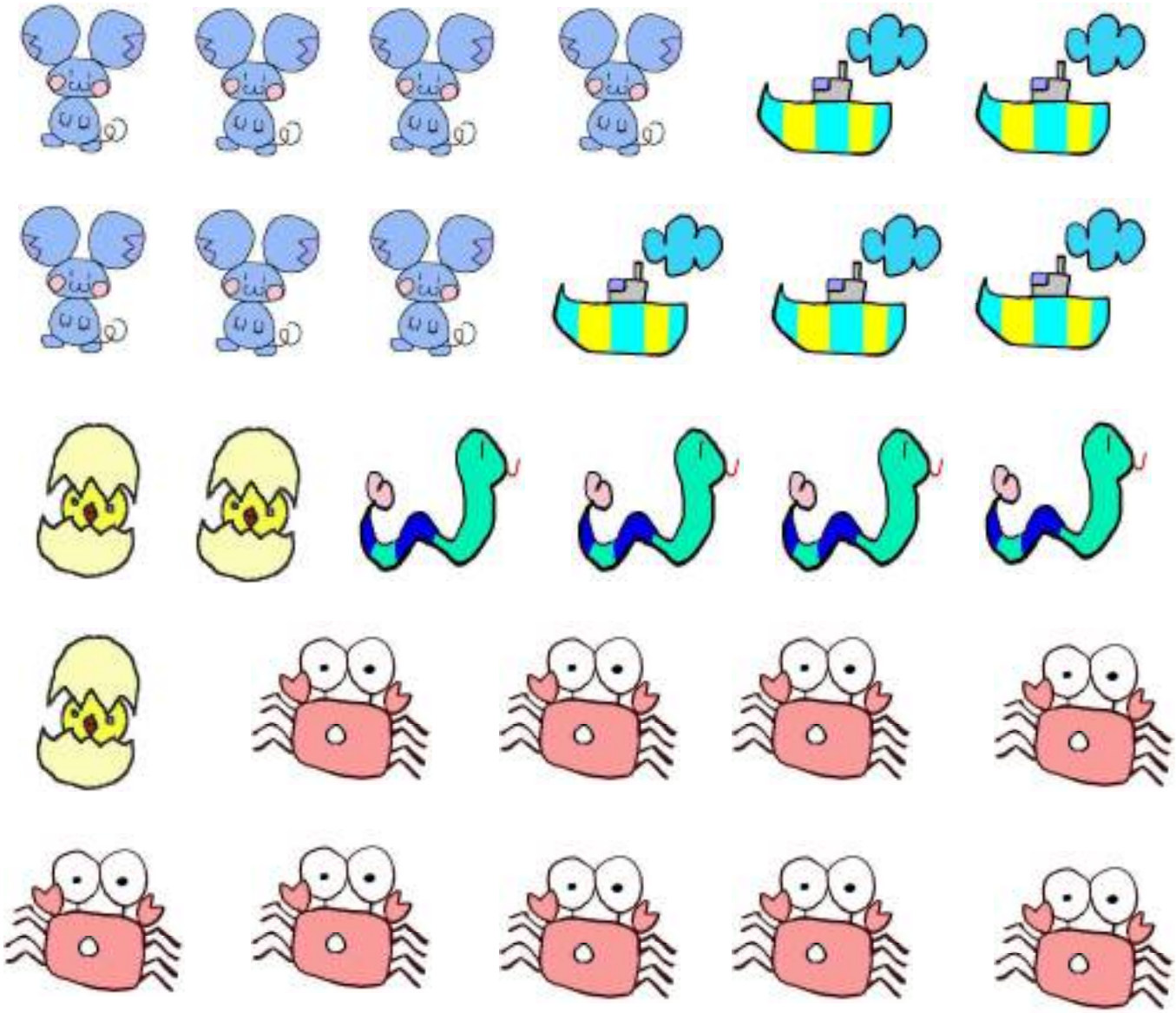

ぱわふるちゃれんじ	□に　かずを　すうじで　かこう。

ねずみ	ふ ね	ひよこ	へ び	か に
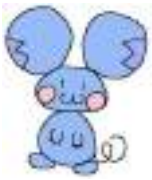	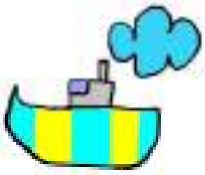	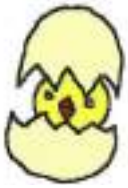	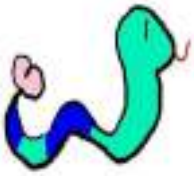	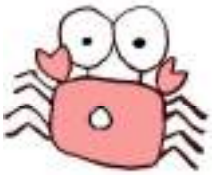
□	□	□	□	□